EXPERIÊNCIA 3

Identificação I: Resposta em frequência

PTC 3312 – Laboratório de Controle
2º semestre de 2016

Bruno Angélico

Laboratório de Automação e Controle
Departamento de Engenharia de Telecomunicações e Controle
Escola Politécnica da Universidade de São Paulo

Objetivo

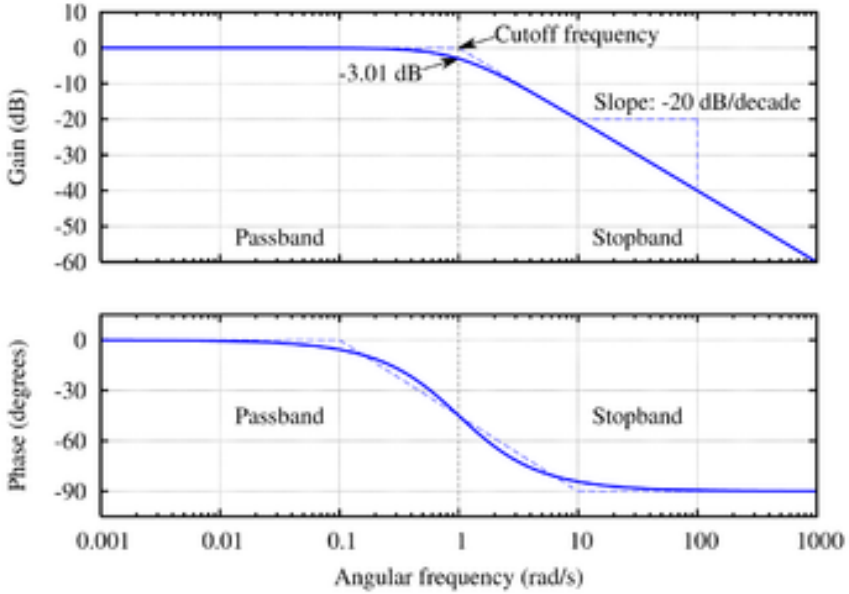

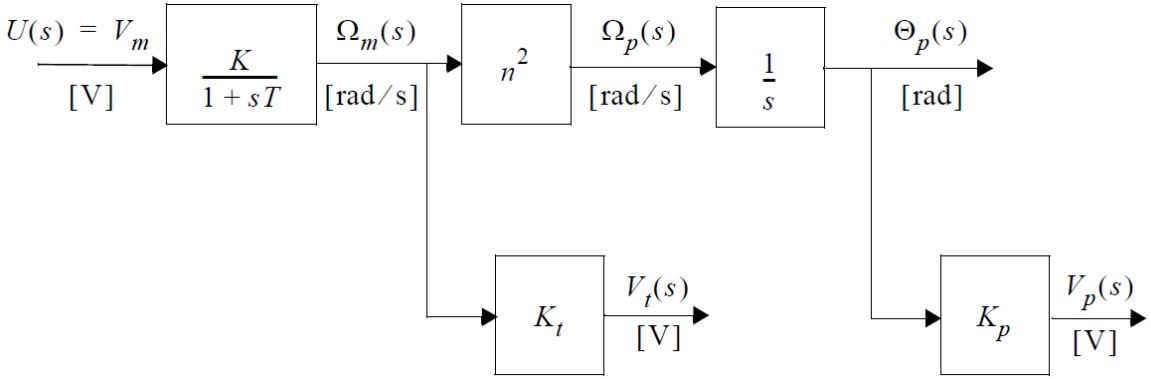

- Obter um modelo matemático linear para o servomecanismo MS15 por meio de sua resposta em frequência.

Método

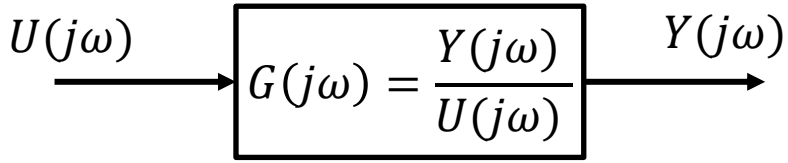

- Considerando um sistema linear invariante no tempo:

$$G(j\omega) = |G(\omega)|e^{j\phi} \text{ sendo } \phi = arctg\,\frac{Im[G(j\omega)]}{Re[G(j\omega)]}$$

- A resposta em frequência se relaciona com a função de transferência $G(s)$ do sistema por meio da expressão

$$G(j\omega) = G(s)|_{s=j\omega}$$

- Ou seja, dado que se tenha a resposta em frequência, é possível se obter a função de transferência do sistema

Método

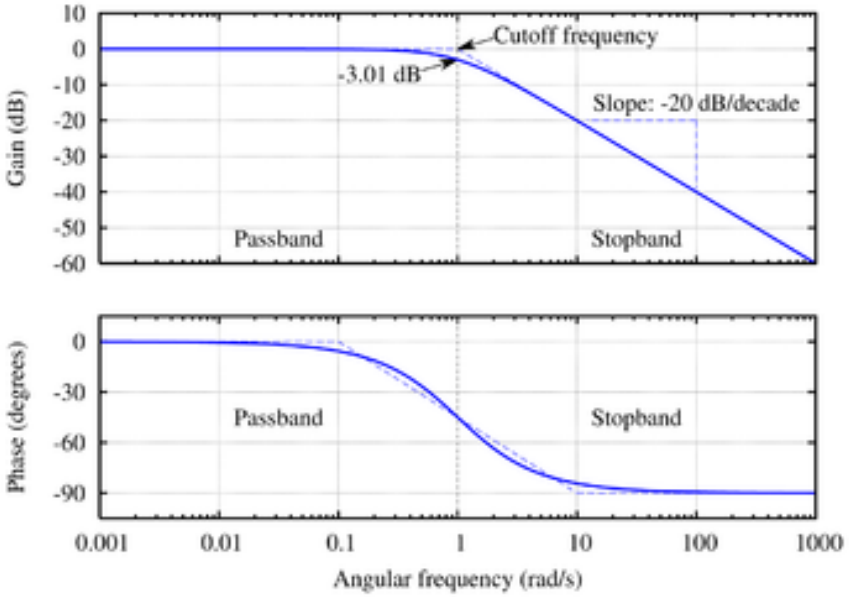

- Comumente a resposta em frequência é expressa por meio de *diagramas de Bode*

Método

- Otimização numérica

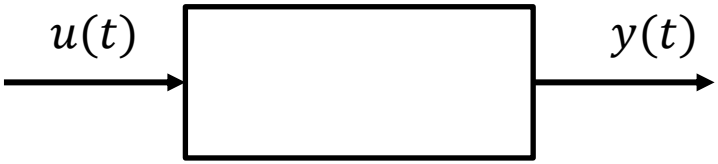

  - Fitting senoidal através das curvas de entrada e saída do sistemas

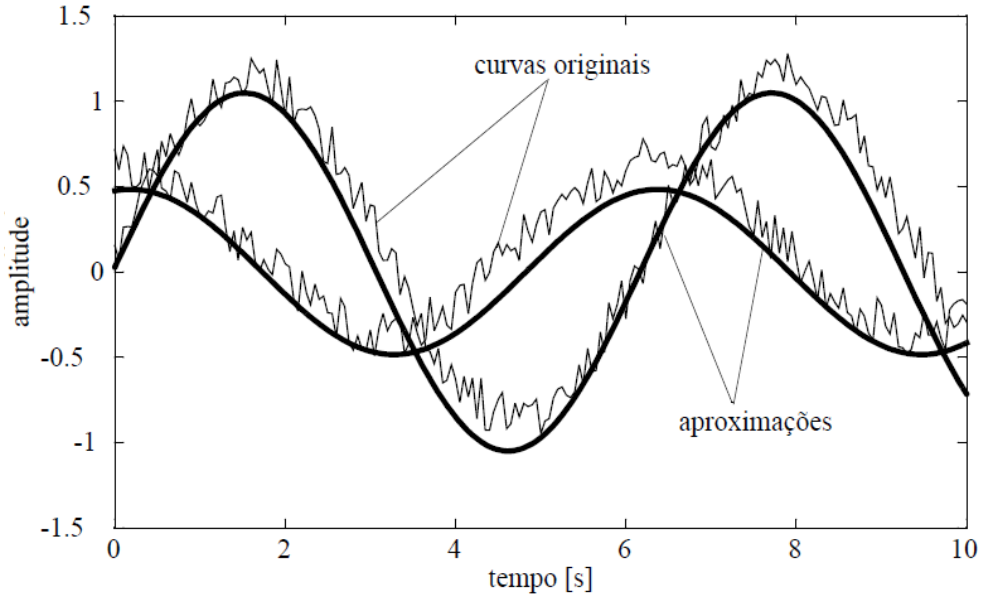

Figura 3.3 Sinais originais e aproximações senoidais

$$u(t) = A_u sen(\omega_u t + \phi_u)$$

$$y(t) = A_y sen(\omega_y t + \phi_y)$$

$$M(\omega) = \frac{A_y}{A_u} \qquad \phi(\omega) = \phi_y - \phi_u$$

Método

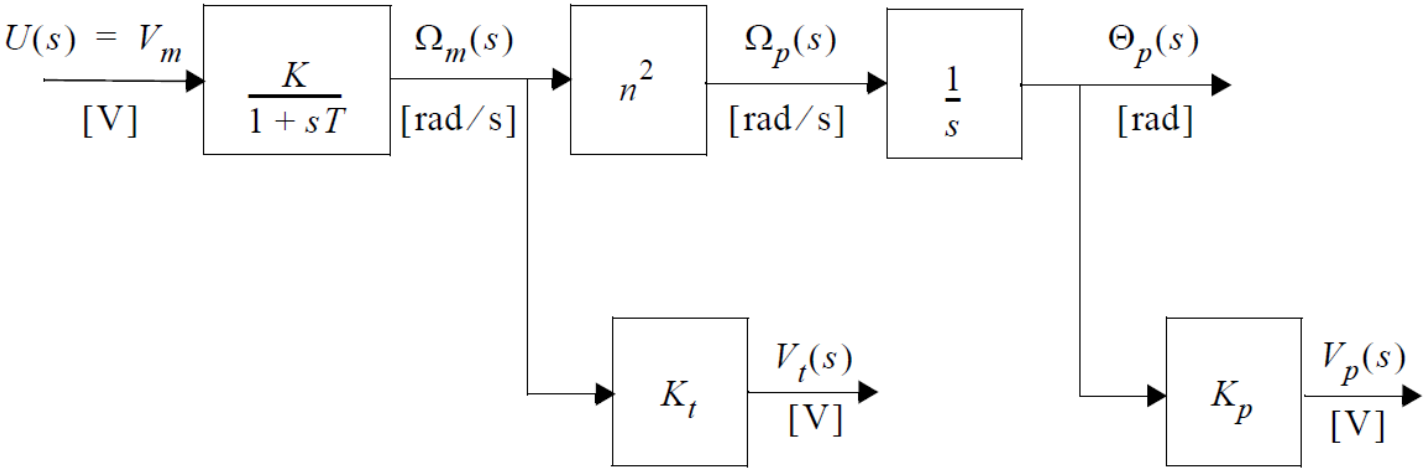

- Obtenção da função de transferência
  - Ajuste manual por assíntotas
  - Ajuste por otimização numérica

Método

- Ajuste manual por assíntotas

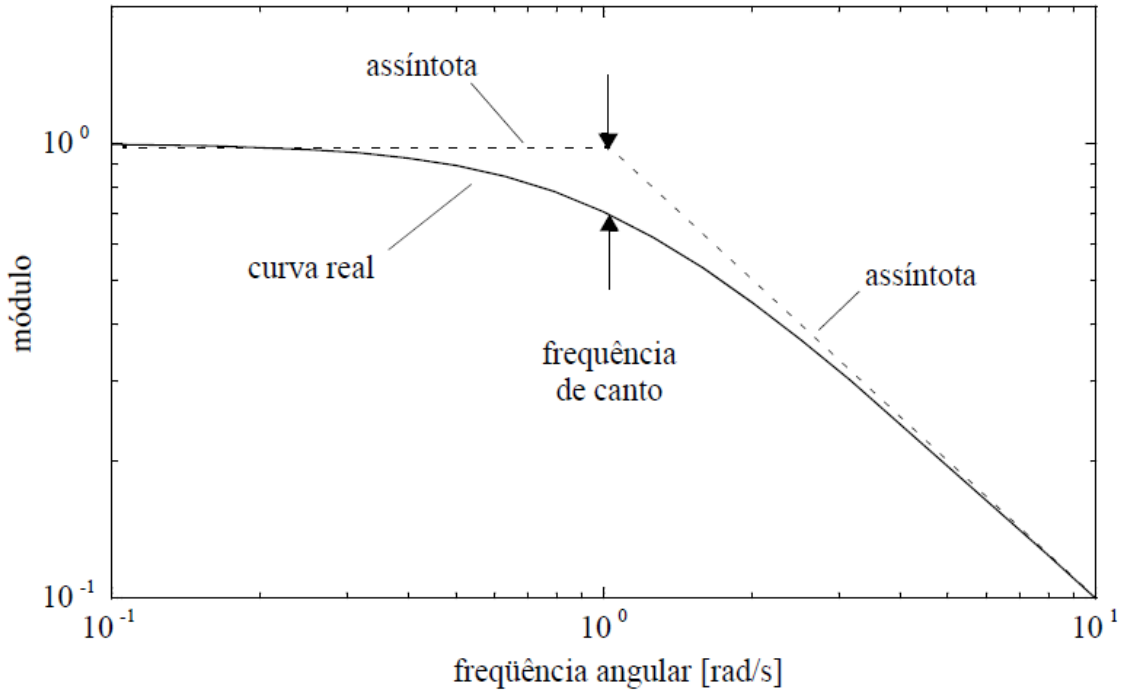

Figura 3.4 Aproximação de uma função de transferência por meio de assíntotas

Método

- Ajuste por otimização numérica

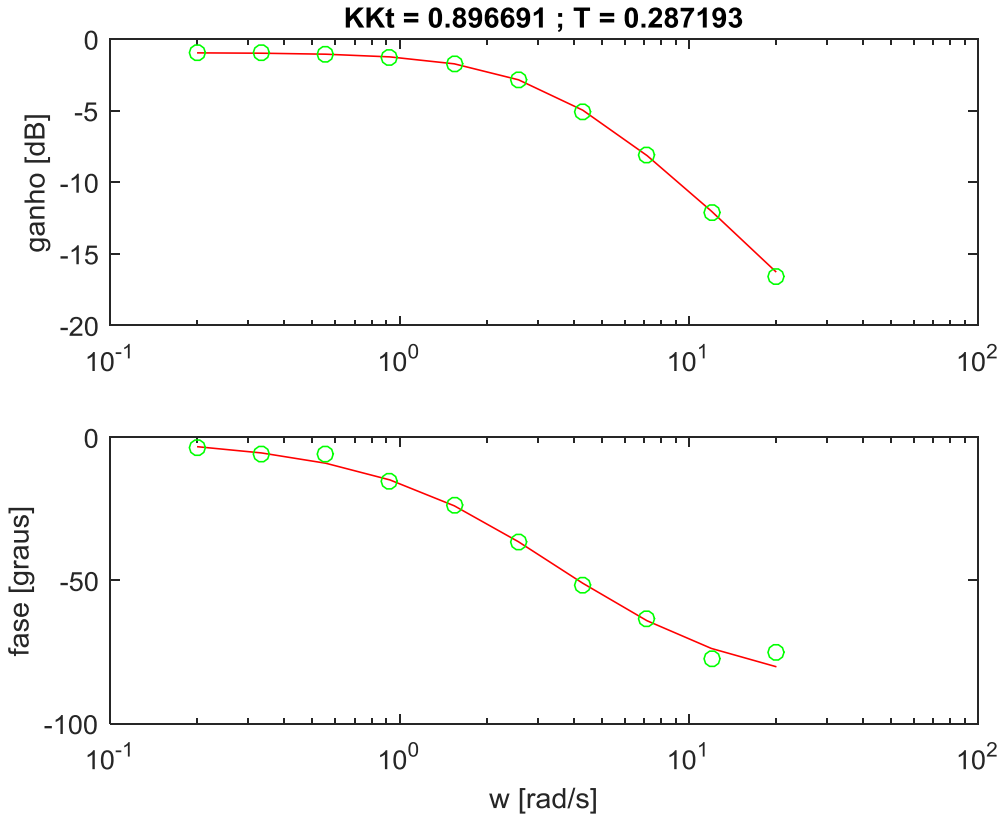

  - Fitting do diagrama de bode

Matlab/Simulink

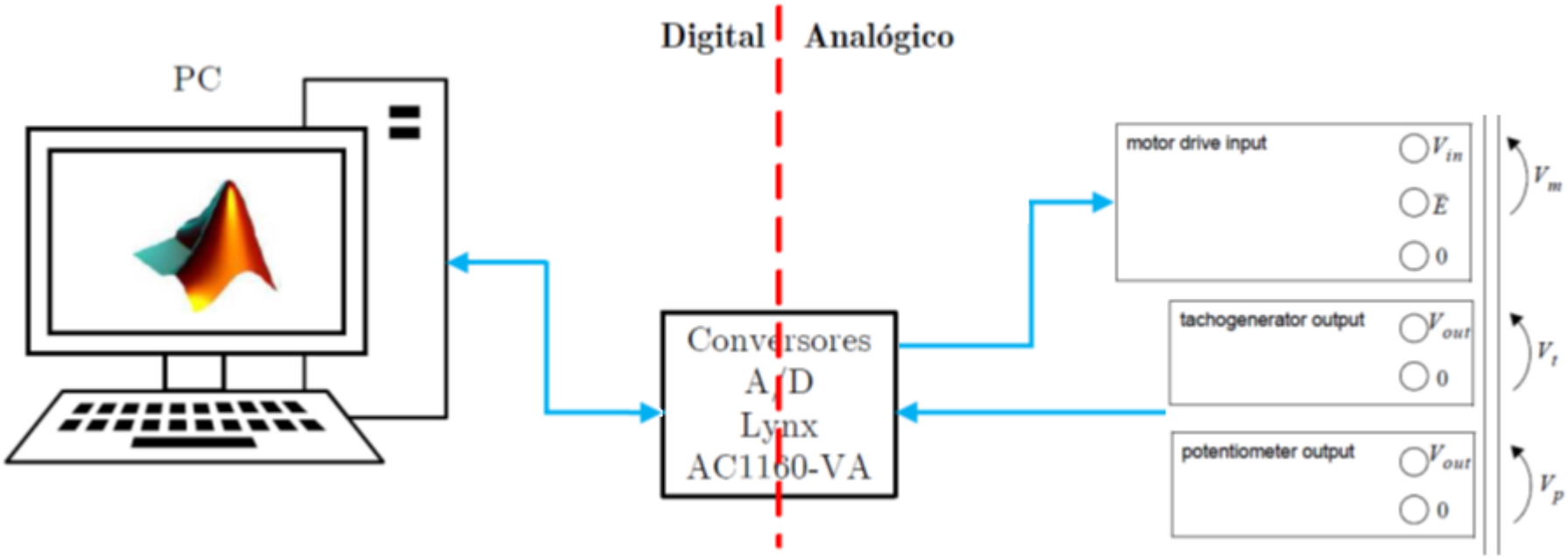

- Vamos novamente utilizar nossa montagem usual
- Coletar os dados via Simulink
- E tratá-los via Matlab

Função respfreq

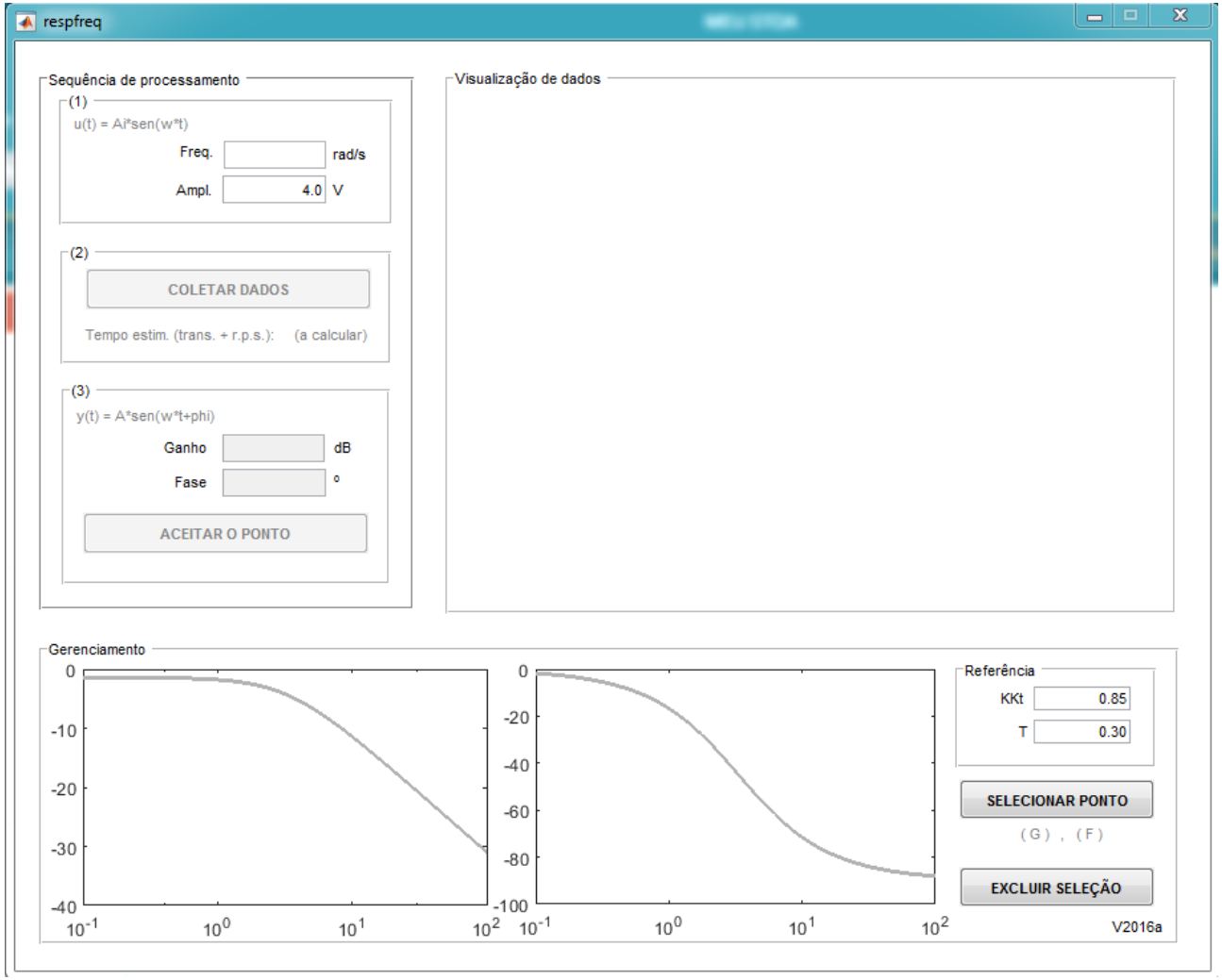

Atividades

- Obter a resposta em frequência do servo utilizando o gerador de funções da bancada.
  - Qual a amplitude do sinal de teste?
    - Sugestão: 4V e 2V
  - Qual a faixa de frequências a ser considerada?
    - Dica: obtenha o diagrama de bode do modelo revisado na Exp. 2.
  - Quantos pontos de frequência devem ser considerados?
    - Sugestão: 20 pontos. Note que a escala é logarítmica.

Atividades

- Utilize o programa respfreq para obter a resposta em frequência considerando 4V e, depois 2V.
- Procure sempre salvar os resultados.
- Utilize a função `bodefit` para a melhor função de transferência de primeira ordem, segundo o critério de erro médio quadrático mínimo, que se adeque aos pontos medidos.

```
[KKt,T]=bodefit(w_vet,A_planta,Phi_planta);
```

Apresentação de resultados

- Deve-se apresentar, no início da Exp. 4, o gráfico da resposta em frequência obtido (módulo e fase).
- Deve-se apresentar a função de transferência ajustada.
- Não é possível levantar a resposta em frequência (pelo menos como definida aqui) tomando como saída a tensão no potenciômetro . Explique o porquê.