Departamento de Engenharia Elétrica e de Computação
SEL 405 – Lab. de Introdução aos Sistemas Digitais I
Profa. Luiza Maria Romeiro Codá

PRÁTICA Nº 6

"UNIDADE LÓGICA ARITMÉTICA (ULA) E DECODIFICADOR PARA DISPLAY"

1. Objetivos:

- Verificar o funcionamento de circuitos que executam diversas operações aritméticas tais como: soma, subtração, deslocamento de palavras, comparação de magnitude, etc.
- Aprender a ligar decodificador a display de 7 segmentos
- Aplicação de circuito coletor aberto.

2. Lista de Material:

- CI 7446 ou 7447, 74AS181Aou 74LS181
- Display Anodo Comum, A-551X ou A-561X
- software Workbench

3. Procedimento Experimental:

3.1 Decodificação para "display" de 7 segmentos:

3.1.1

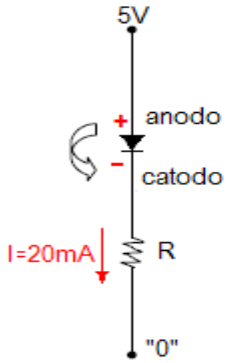

Figura 1a

Calcule o valor do resistor do circuito de acionamento do segmento do display, circuito da Figura 1a, sabendo-se que é um display anodo comum, e que cada segmento do "display" é composto de 1 diodo de GaAsP ou GaP e que a queda de tensão em cada segmento é de 2,1V e a corrente de 20mA (ver pasta componentes).

3.1.2

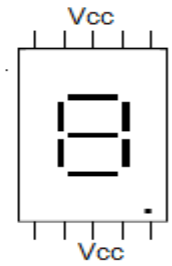

Figura 1b

Utilizando o resistor calculado, Mapeie o *display* para descobrir qual pino equivale a qual segmento do *display,* e anote nas Figuras 5a e 5b da **Folha de Respostas** o nome destes segmentos e os pinos correspondentes.

Figura 1 a. Circuito elétrico equivalente do segmento do display.
b. Pinos do display de 7 segmentos.

3.1.3

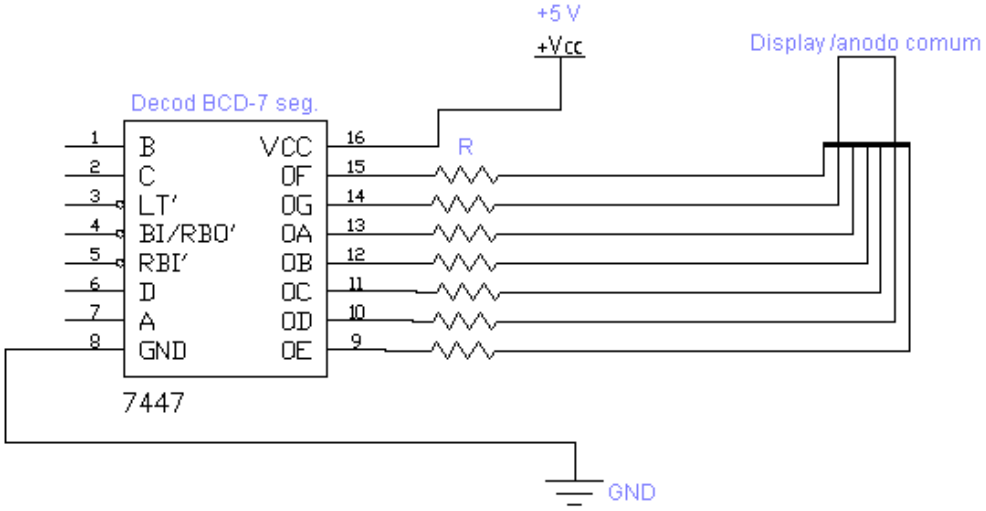

Figura 2 Esquema em blocos do circuito Decodificador BCD para 7 segmentos ligado ao display.

Observação: 1. essa figura não está com a pinagem correta do display

No protoboard, de acordo com a Figura 2, utilizando CI 7446 ou 7447(**VIDE O 7448.PDF na pasta Componentes/TTL),** o qual é um decodificador BCD para 7 segmentos, ligue-o corretamente ao *display* (anodo comum), mostrado na Figura 1

3.1.4 Anote na **Folha de Respostas** quais os níveis lógicos das entradas de controle ($\overline{LT}$, $\overline{BI/RBO}$, $\overline{RBI}$) do decodificador BCD/7 segmentos devem ter para que as entradas BCD sejam apresentadas no *display.*

3.1.5 Responda na **Folha de Respostas**:

(a) Qual a função do controle $\overline{LT}$? Qual aplicação que este controle pode oferecer em um circuito com display quando liga-se o mesmo no nível '0'?Verifique no *protoboard.*

(b) Qual a função do controle $\overline{BI/RBO}$? Qual aplicação que este controle pode oferecer em um circuito com display quando liga-se o mesmo no nível '0'?Verifique no *protoboard.*

(c) Qual a função do controle $\overline{RBI}$? Qual aplicação que este controle pode oferecer em um circuito com display quando liga-se o mesmo no nível '0'? Verifique no *protoboard;*

3.1.6 Verifique quais os símbolos que aparecem no display quando as entradas do decodificador variam de (0000b) a (1111b).

3.1.7 Procure nos sites (citados no arquivo das "Normas de Lab, de Dig I"), preço de CIs que tenham a função de decodificador BCD para 7 segmentos. Pesquise uma aplicação e apresente o circuito.

2. NÃO DESMONTE ESSE CIRCUITO PARA USÁ-LO NO ÍTEM 3.2.

3.2 Unidade Lógica Aritmética(ULA):

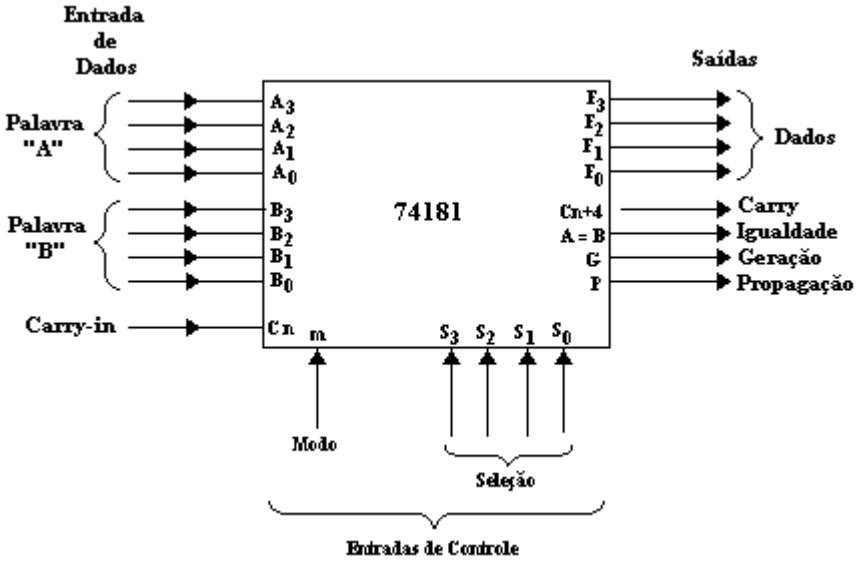

Figura 3 Lay-out Simplificado da ULA 74181

A Figura 3 mostra o *layout* funcional simplificado da ULA básica da família 74, a qual possui os seguintes pinos ***(Verificar as especificações na pasta componentes em 74LS181A ou 74AS181):***

As entradas da ULA são:

- duas palavras de 4 bits **A** e **B**, onde: **A** (A_3 , A_2 , A_1 , A_0) e **B** (B_3 , B_2 , B_1 , B_0), como entradas de dados

- uma entrada ***carry-in*** (**Cn**) a qual age como carry invertido na adição, ou seja, quando Cn = "0" tem carry na entrada, quando Cn = "1" não tem carry. O ***carry-in*** não afeta as funções lógicas.

- 5 entradas de controle (M, S_3, S_2, S_1, S_0); as quais determinam as operações a serem executadas sobre as entradas: 4 entradas de ***seleção***(S_3 , S_2 , S_1 , S_0) que selecionam 1 de 16 possíveis operações aritméticas e lógicas, e uma entrada ***Mode(M)*** *que* determina se a saída é uma função apenas lógica (**M=1**) ou aritmética e lógica (**M=0**).

- 4 bits que representam os resultados das operações (F_3 , F_2 , F_1 , F_0),

- uma saída ***carry-out*** (C_{n+4})

- saída ***Igualdade*** **(A=B)** em coletor aberto.

- saídas ***Geração e Propagação***, destinadas a conexões *Look AHEAD Carry* entre ULAs.

As saídas são determinadas de acordo com a tabela funcional, TabelaI. Observe na tabela funcional que o sinal **+** significa ***função lógica OU*** e a palavra ***mais*** significa a ***soma das entradas.***

Na subtração (função ***menos***) um ***Carry-out*** C_{n+4} **=0** indica um resultado ***positivo*** ou ***zero*** e C_{n+4} **=1,** indica um resultado ***negativo ou um empréstimo.*** Se o resultado da operação **MENOS** for ***negativo*** é apresentado como um número de 4bits na forma de ***complemento de 2.*** Por exemplo, se o resultado for –5, as saídas **F** acusam **1011** e o ***carry-out é 1.***

Na adição (função ***mais***), quando a soma for maior do que 15 (1111b) ocorre um carry (estouro) então $\mathbf{C_{n+4}}$ **=0,** e quando a soma for menor ou igual a 15(1111b), não ocorre carry e $\mathbf{C_{n+4}}$ **=1.**

Tabela I Tabela funcional do CI 74181

Seleção				DADO ATIVO em ALTO		
				M="1" Funções Lógicas	M="0" Operações Aritméticas	
S_3	S_2	S_1	S_0		Cn = "1"(sem Carry)	Cn ="0"(com Carry)
0	0	0	0	$F = \overline{A}$	F = A	F = A mais 1
0	0	0	1	$F = \overline{A+B}$	F= A + B	F = (A+B) mais 1
0	0	1	0	$F = \overline{A}B$	$F = A + \overline{B}$	F = $(A+\overline{B})$ mais 1
0	0	1	1	F = 0	F = menos 1 (comp2)	F = zero
0	1	0	0	$F = \overline{AB}$	F = A mais $\overline{AB}$	F = A mais $\overline{AB}$ mais 1
0	1	0	1	$F = \overline{B}$	F= (A + B) mais $A\overline{B}$	F = (A+B) mais $A\overline{B}$ mais 1
0	1	1	0	$F = A \oplus B$	F=A menos B menos1	F = A menos B
0	1	1	1	$F = A\overline{B}$	F = AB menos 1	$F = A\overline{B}$
1	0	0	0	$F = \overline{A} + B$	F = A mais AB	F = A mais AB mais 1
1	0	0	1	$F = \overline{A \oplus B}$	F = A mais B	F = A mais B mais 1
1	0	1	0	F = B	$F = (A+\overline{B})$ mais AB	F= $(A+\overline{B})$ mais AB mais 1
1	0	1	1	F = AB	F = AB menos 1	F = AB
1	1	0	0	F = 1	F = A mais A*	F = A mais A mais 1
1	1	0	1	$F = A + \overline{B}$	F = (A+B) mais A	F = (A+B) mais A mais 1
1	1	1	0	F = A + B	$F = (A+\overline{B})$ mais A	F = $(A+\overline{B})$ mais A mais 1
1	1	1	1	F = A	F = A menos 1	F = A

(*) Cada bit é deslocado para a próxima posição mais significativa.

3.2.1

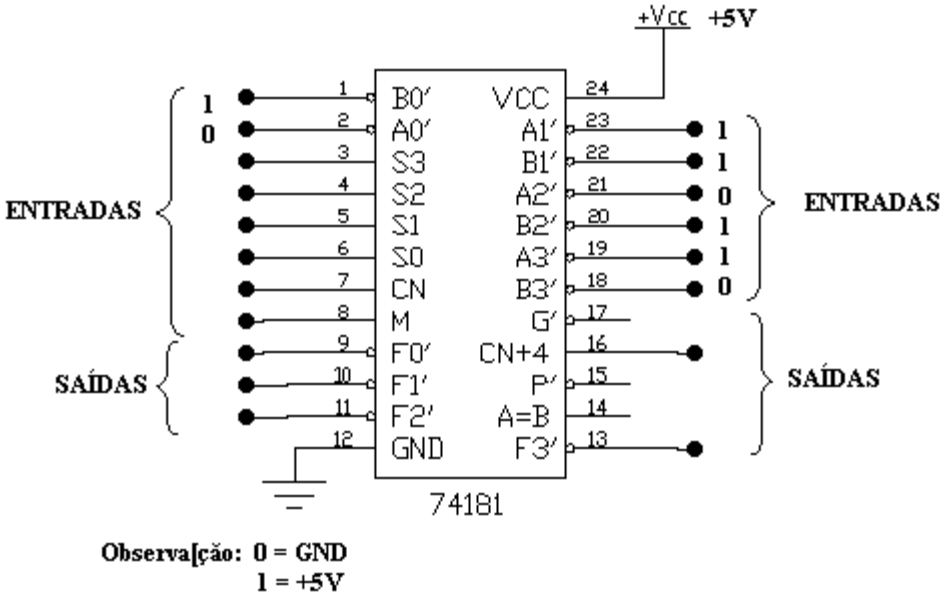

Figura 4 Circuito 74181 a ser montado no Workbench

4. Bibliografia:

Monte o circuito da Figura 4. Observe que a palavra de dados A(A_3, A_2, A_1, A_0) foi fixada no valor 1010 e que a palavra de dados B(B_3, B_2, B_1, B_0) foi fixada no valor 0111.
Use o display montado no item 3.1 e os leds do *protoboard* para verificar as saídas. E utilize as chaves do *protoboard* para variar os valores da seleção (S_3, S_2, S_1, S_0), de M e Cn.

3.2.2 Utilizando a Tabela I, complete a Tabela II na Folha de Resposta executando as funções indicadas. Selecione as operações e verifique o resultado obtido.

3.2.3 Na 5ª. Linha da Tabela 2 deve ser executada uma operação aritmética. Qual a seleção para que isso ocorra?

- Roteiro de Teoria e Prática do Módulo Digital Avançado 8810 DATAPOOL.
- Fregni, E. & Saraiva, A.M., " Engenharia do Projeto Lógico Digital", Ed. Edgard Blücher Ltda.
- Bignell,J. W.& Donovan, R. L." Eletrônica Digital-Lógica Combinacional". Ed Makron Books

Departamento de Engenharia Elétrica e de Computação
SEL 405 – Laboratório de Sistemas Digitais I
Profa. Luiza Maria R. Codá

FOLHA DE RESPOSTAS : PRÁTICA nº 6

"UNIDADE LÓGICA ARITMÉTICA (ULA) E DECODIFICADOR PARA DISPLAY"

TURMA: **DATA:** **NOTA:**

NOMES: **Nº USP**

3.1.1 Cálculo de R:

Valor de R= Ω

3.1.2

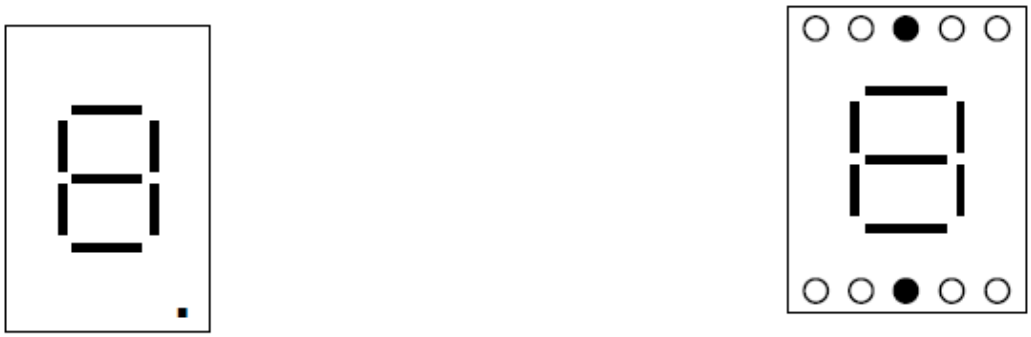

(a) **(b)**

Figura 5 display de 7 segmentos

3.1.4

Controles	**Nível Lógico**
$\overline{LT}$	
$\overline{BI/RBO}$	

$\overline{RBI}$	

3.1.5 (a) Qual a função do controle $\overline{LT}$ "?

(b) Qual a função do controle $\overline{BI/RBO}$?

(c) Qual a função do controle $\overline{RBI}$?

3.1.6

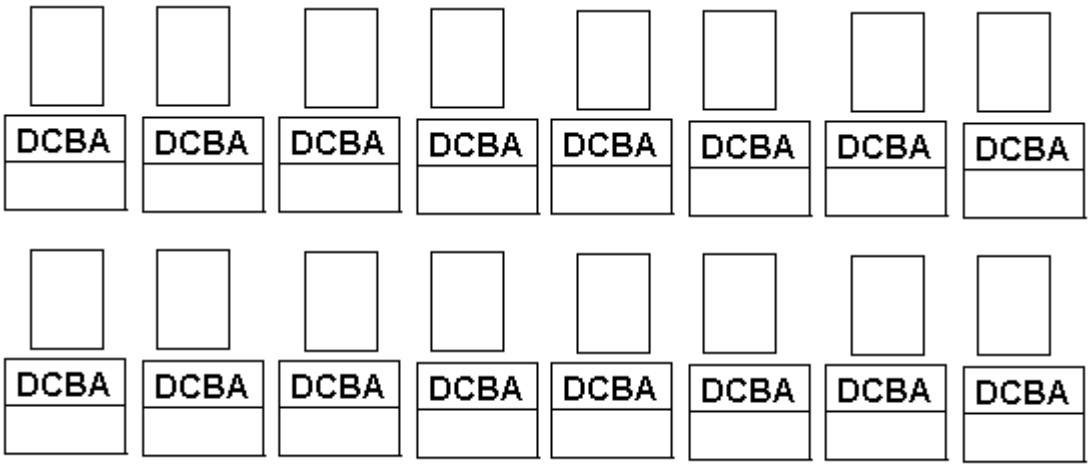

Anote os símbolos que aparecem no display e os valores das entradas BCD:

3.2.2 Completar a Tabela II utilizando:
A_3 A_2 A_1 A_0 = 1010
B_3 B_2 B_1 B_0 = 0111

Tabela II: Tabela do circuito da Figura 3.

OPERAÇÃO	Função (lógica ou aritmética)	ENTRADAS			SAÍDAS	
		S_3 S_2 S_1 S_0	M	C_n	C_{n+4}	F_3 F_2 F_1 F_0 worbench
$F = \overline{A}$			1	0		
$F = AB$			1	0		
$F = A \oplus B$			1	0		
$F = A + B$			1	0		
$F = A + B$ mais 1			0	0		
$F = A$ mais B			0	1		
$F = A$ mais B mais 1			0	0		
$F = A$ menos 1			0	1		
$F = A$ menos B menos 1			0	1		
$F = A$ menos B			0	0		

3.2.3 Qual a seleção da 4ª. Linha da Tabela II para ocorrer uma operação aritmética? E qual seria essa operação?