SISTEMAS INTELIGENTES

Prática 7 – Sistemas de Inferência Fuzzy
(Aspectos de Implementação)

Ivan Nunes da Silva

Objetivos da Aula

- Fixar por intermédio de implementação os aspectos básicos relativos à especificação de conjuntos fuzzy, assim como de suas operações básicas.
- Implementar os procedimentos computacionais visando a execução de operações de união, interseção e complemento entre conjuntos fuzzy.

Introdução aos Sistemas Fuzzy

Principais Características:

- Exploram a riqueza da informação.
  - Informações qualitativas.
- Permitem expressar imprecisões e incertezas.
- O raciocínio é executado de forma aproximada (não exata).
- Independem da modelagem matemática.
- Sistemas baseados em regras linguísticas.

3

Lógica Clássica e Lógica Fuzzy

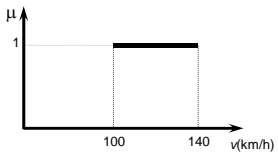

Representação gráfica do conceito de "Velocidade Alta":

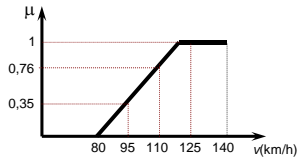

Lógica Clássica

objetos pertencem ou não a uma determinada classe

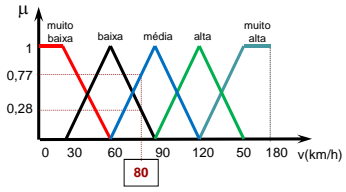

Lógica Fuzzy

objetos podem pertencer mais (ou menos) a uma determinada classe

Sistema Fuzzy

Variáveis representadas por funções de pertinência

4

Implementação Computacional {Parte I(a)}
(Vetores de Funções de Pertinência)

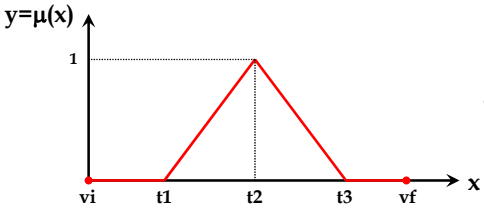

Seja a Função de Pertinência Triangular definida conforme o gráfico a seguir:

$$\mu(x)=\begin{cases} 0, \text{ se } x \le t1 \\ \dfrac{x-t1}{t2-t1}, \text{ se } x \in [t1, t2] \\ \dfrac{t3-x}{t3-t2}, \text{ se } x \in [t2, t3] \\ 0, \text{ se } x \ge t3 \end{cases}$$

1. Implemente a função **vetTriang** que retorna o vetor **x** (contendo os valores do universo de discurso discretizado) e o vetor **y** (respectivos graus de pertinência → μ(x)), sendo composta dos seguintes argumentos:

[x,y] = vetTriang (vi, vf, t1, t2, t3, n)

onde: "**vi**" é o valor inicial do universo de discurso da variável;
"**vf**" é o valor final do universo de discurso em que a variável está definida;
"**t1**" é o ponto do universo de discurso em que se inicia a lateral esquerda do triângulo;
"**t2**" é o ponto do universo de discurso em que se encontra o vértice superior do triângulo;
"**t3**" é o ponto do universo de discurso em que se termina a lateral direita do triângulo;
"**n**" é a quantidade de pontos de discretização do universo de discurso.

Sugestão: Utilize a função find → Exemplo: **find**(x >= t1, 1, 'first') ou **find**(x <= t3, 1, 'last')

5

Implementação Computacional {Parte I(b)}
(Vetores de Funções de Pertinência)

2.

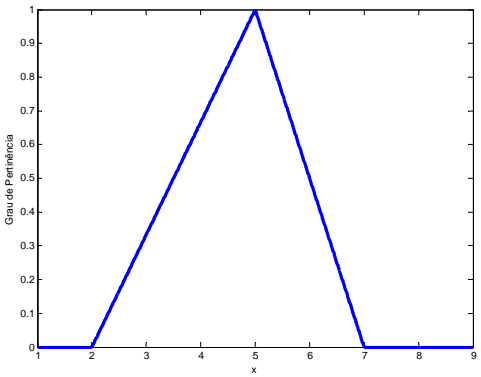

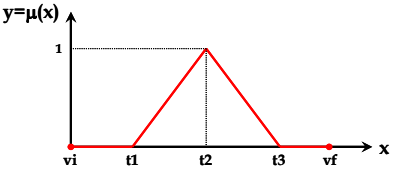

Plotar o gráfico da função ilustrada abaixo a partir dos valores retornado pela função **vetTriang,** considerando vi=1.0; vf=9.0; t1=2.0; t2=5.0; t3=7.0, com n=1000.

$$\mu(x)=\begin{cases} 0, \text{ se } x \le t1 \\ \dfrac{x-t1}{t2-t1}, \text{ se } x \in [t1, t2] \\ \dfrac{t3-x}{t3-t2}, \text{ se } x \in [t2, t3] \\ 0, \text{ se } x \ge t3 \end{cases}$$

6

Implementação Computacional {Parte II(a)}
(Vetores de Funções de Pertinência)

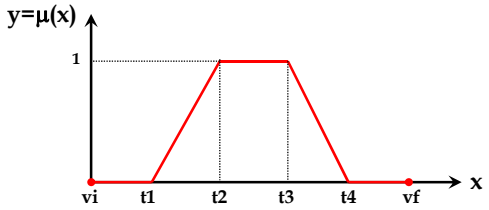

Seja a Função de Pertinência Trapezoidal definida conforme o gráfico a seguir:

$$\mu(x)=\begin{cases} 0, & \text{se } x \le t1 \\ \dfrac{x-t1}{t2-t1}, & \text{se } x \in [t1, t2] \\ 1, & \text{se } x \in [t2, t3] \\ \dfrac{t4-x}{t4-t3}, & \text{se } x \in [t3, t4] \\ 0, & \text{se } x \ge t4 \end{cases}$$

1. Implemente a função **vetTrap** que retorna o vetor **x** (contendo os valores do universo de discurso discretizado) e o vetor **y** (respectivos graus de pertinência → μ(x)), sendo composta dos seguintes argumentos:

[x,y] = vetTrap(vi, vf, t1, t2, t3,t4 n)

onde: "**vi**" é o valor inicial do universo de discurso da variável {x};
"**vf**" é o valor final do universo de discurso em que a variável {x} está definida;
"**t1**" é o ponto do universo de discurso em que se inicia a lateral esquerda do trapézio;
"**t2**" é o ponto do universo de discurso em que se inicia a base superior do trapézio;
"**t3**" é o ponto do universo de discurso em que se termina a base superior do trapézio;
"**t4**" é o ponto do universo de discurso em que se termina a lateral direita do trapézio;
"**n**" é a quantidade de pontos de discretização do universo de discurso.

Implementação Computacional {Parte II(b)}
(Vetores de Funções de Pertinência)

2.

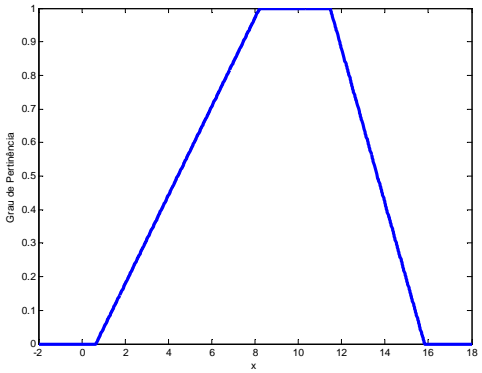

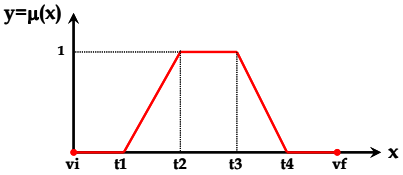

Plotar o gráfico da função ilustrada na figura abaixo a partir dos valores retornado pela função **vetTrap,** considerando vi=– 2.0; vf=18.0; t1=0.65; t2=8.21; t3=11.47, t4=15.83 com n=1000.

$$\mu(x)=\begin{cases} 0, & \text{se } x \le t1 \\ \dfrac{x-t1}{t2-t1}, & \text{se } x \in [t1, t2] \\ 1, & \text{se } x \in [t2, t3] \\ \dfrac{t4-x}{t4-t3}, & \text{se } x \in [t3, t4] \\ 0, & \text{se } x \ge t4 \end{cases}$$

Implementação Computacional {Parte III}
(Vetores de Funções de Pertinência)

Seja a Função de Complemento definida conforme a expressão a seguir:

vetComp(x) = 1 – x

1. Implemente a função **vetComp** usando o matlab.
2.

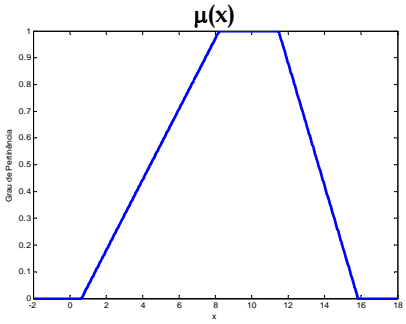

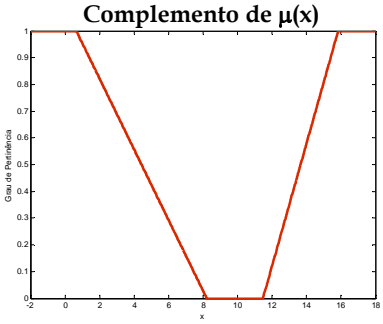

Plotar o complemento da função de pertinência trapezoidal do exercício anterior.

9

Implementação Computacional {Parte IV}
(Vetores de Funções de Pertinência)

1.

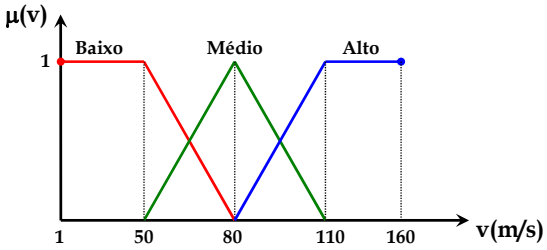

Considerando os gráficos dos termos das funções de pertinência da variável velocidade {**v**}, representados na ilustração abaixo, realize as implementações seguintes a partir da utilização das funções **vetTriang** e **vetTrap**, com n=500.
   a) (Baixo) ∪ (Médio)
   b) (Médio) ∩ (Alto)
   c) Não(Médio)

Obs: Utilize para a operação de União o operador Máximo {**Max**}, sendo que para a operação de interseção utilize o operador Mínimo {**Min**}.

10

Implementação Computacional {Parte IV}

(Vetores de Funções de Pertinência)

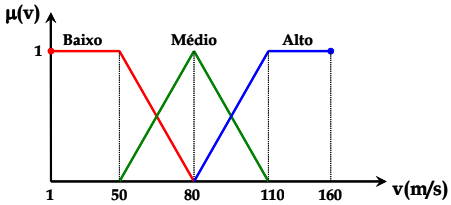

(Baixo) ∪ (Médio)

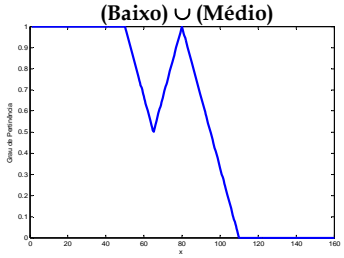

(Médio) ∩ (Alto)

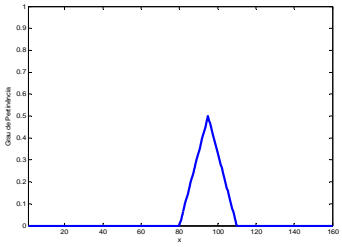

Não(Médio)

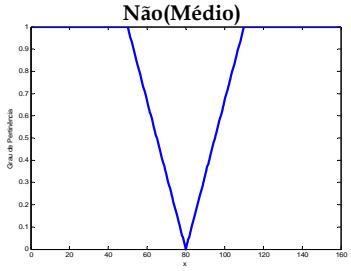

11

Fim da Apresentação

Núcleo de Pesquisa em
AUTOMAÇÃO INTELIGENTE
de Processos e Sistemas

12